BÀI 22: Các số từ 21 đến 50

1.

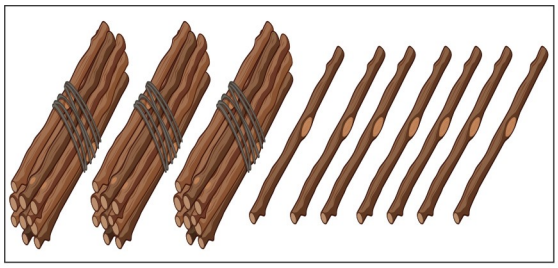

Viết (theo mẫu):

37

Ba mươi bảy

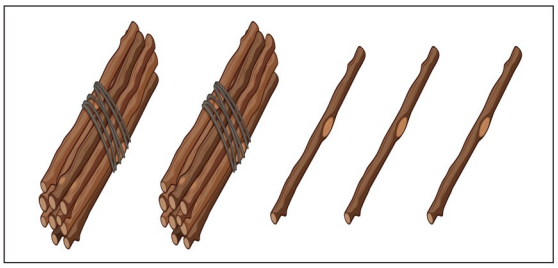

.....

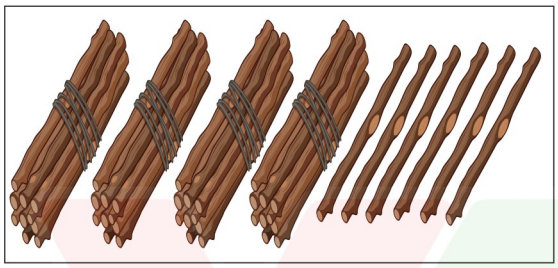

.....

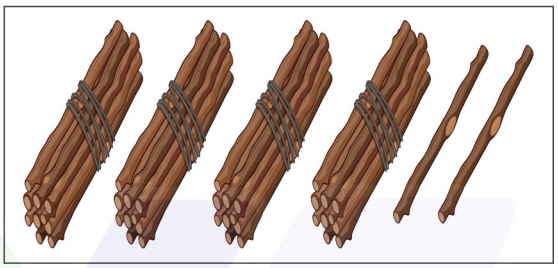

.....

2. Khoanh vào chữ đặt trước câu trả lời đúng:

Số ba mươi hai được viết là:

A. 23. **B. 32.** **C. 30.**

3.

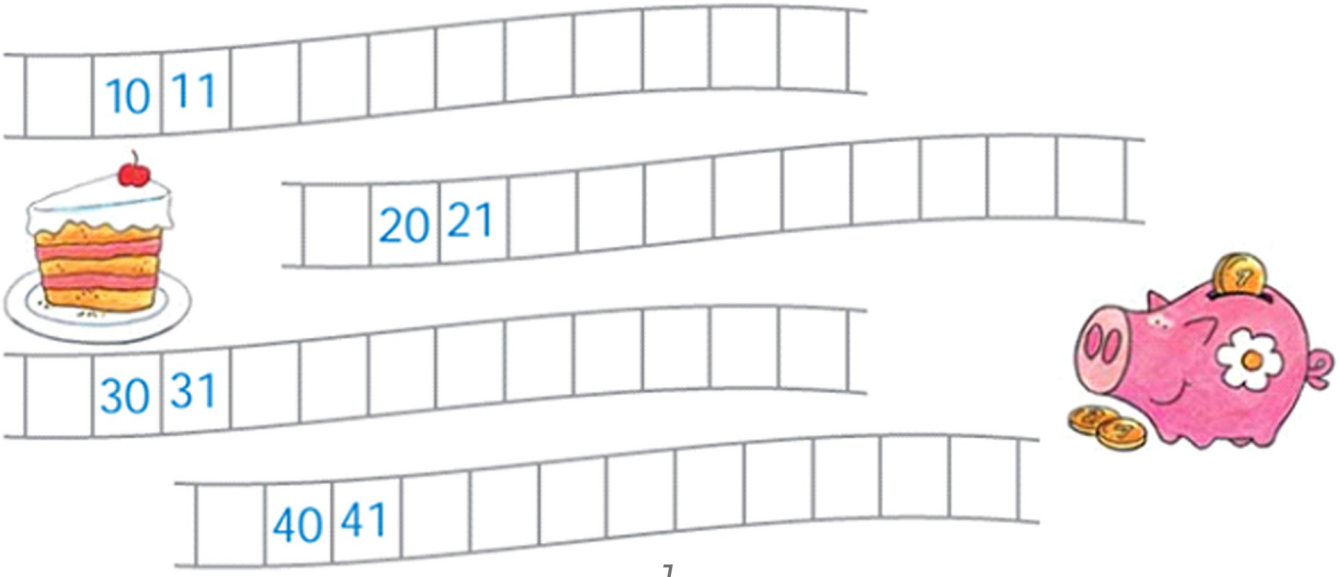

Viết số thích hợp vào ô trống:

Kho Phiếu bài tập tại website: vtv7.vtv.vn

BÀI 22: Các số từ 21 đến 50

3.

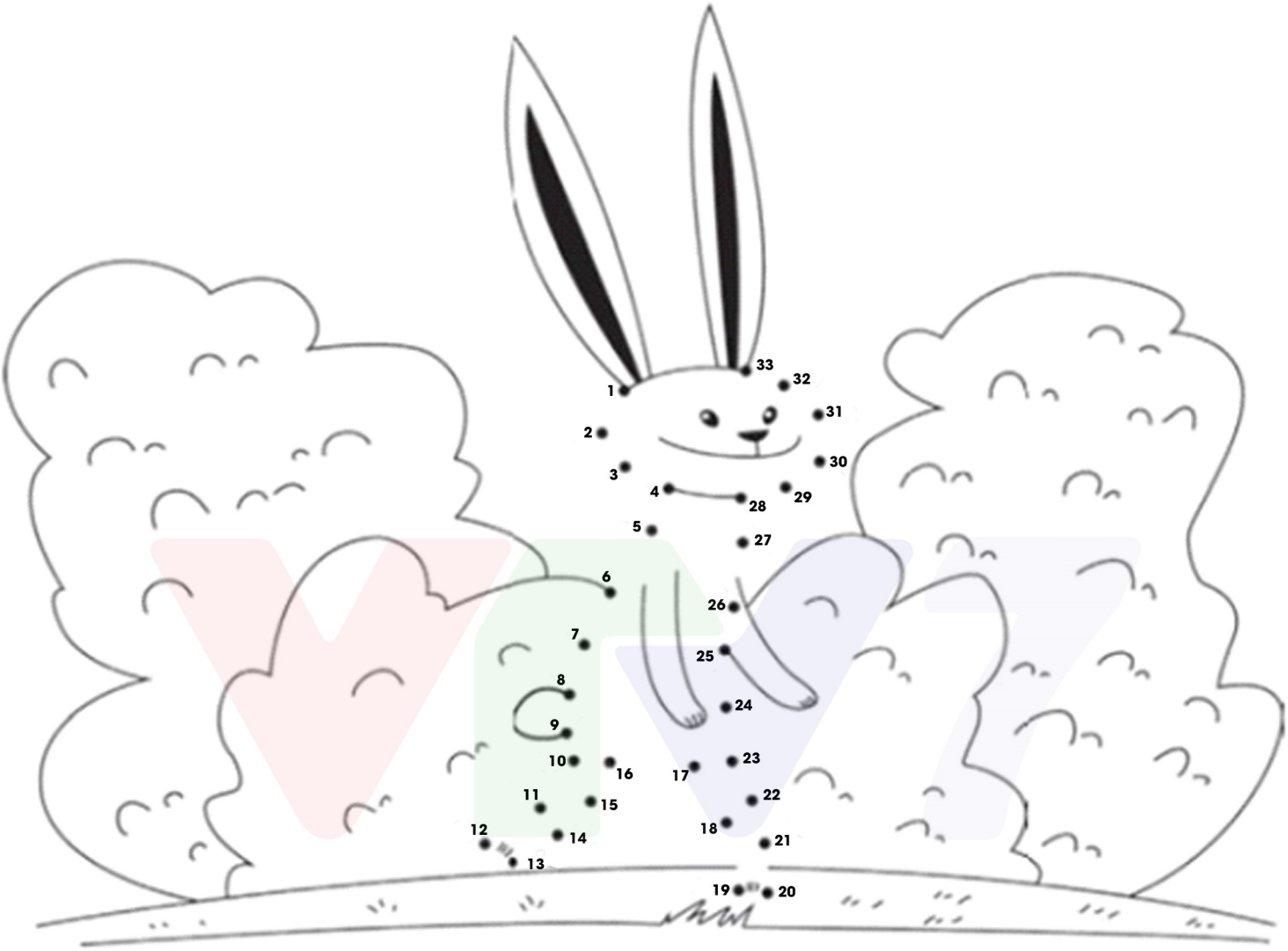

Nối các số theo thứ tự từ 1 đến 30.

4.

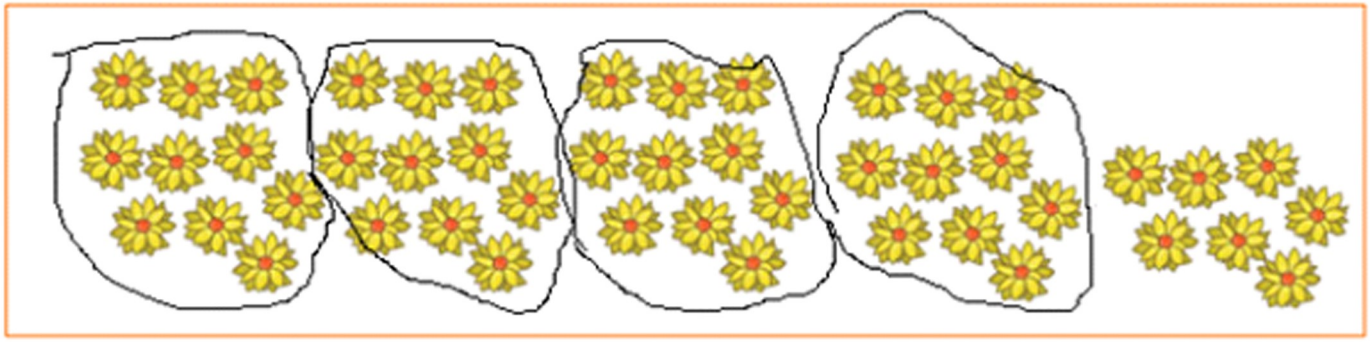

Khoanh vào các nhóm 10 bông hoa rồi viết số thích hợp (theo mẫu):

Mẫu

Có tất cả 47 bông hoa

Kho Phiếu bài tập tại website: vtv7.vtv.vn

BÀI 22: Các số từ 21 đến 50

a)

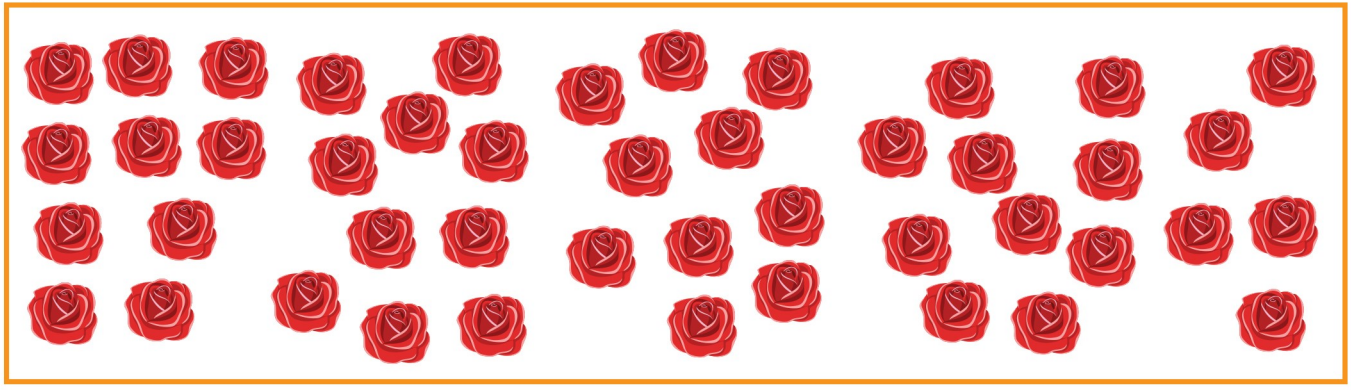

Có tất cả ..... bông hoa

b)

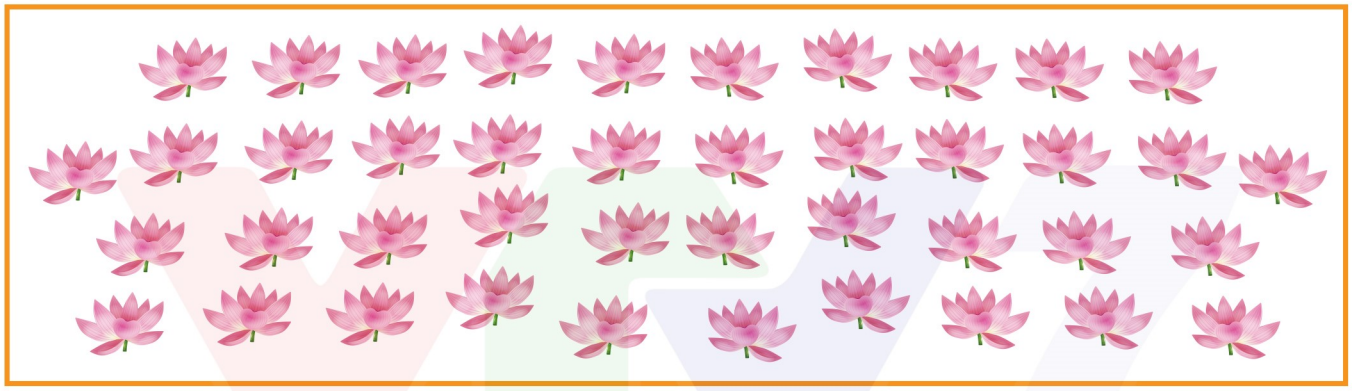

Có tất cả ..... bông hoa

5.

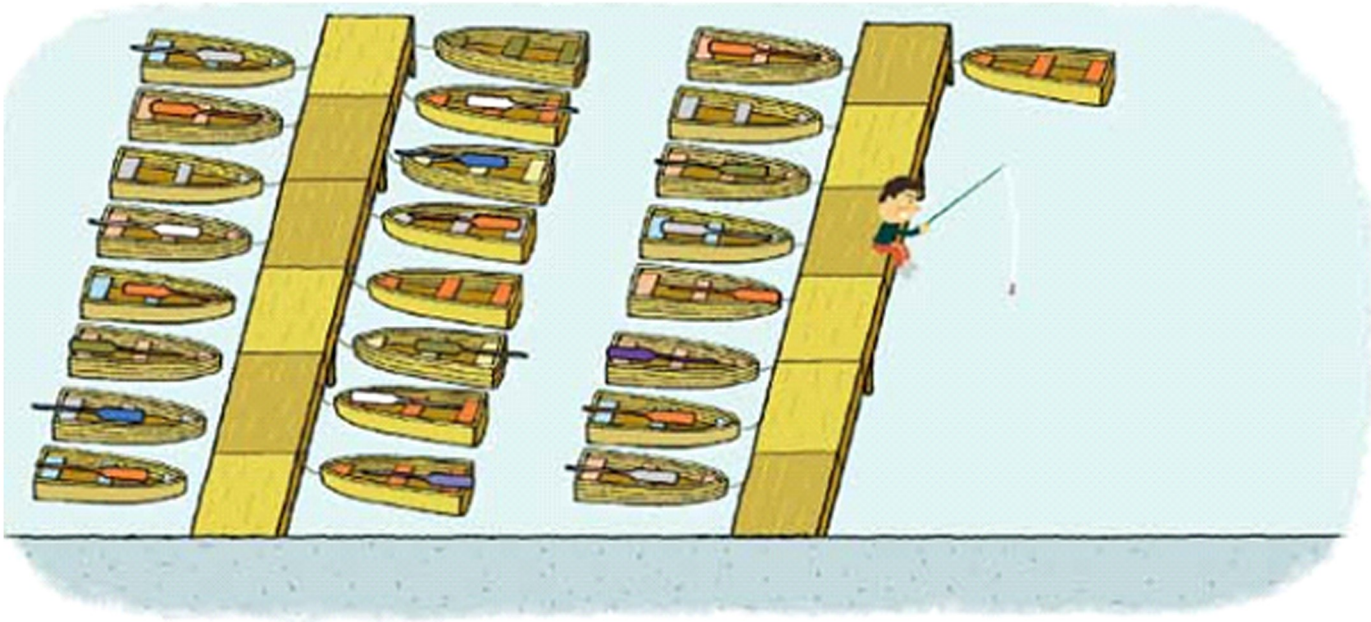

Viết số thích hợp vào chỗ chấm:

Trong bức tranh trên, có tất cả ..... chiếc thuyền.

Kho Phiếu bài tập tại website: vtv7.vtv.vn

BÀI 22: Các số từ 21 đến 50

1.

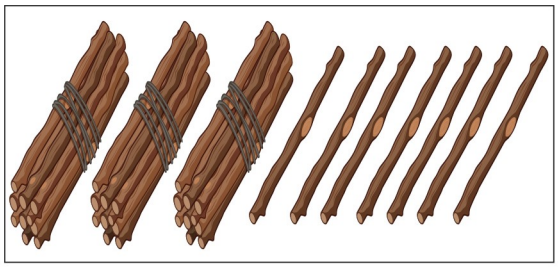

Viết (theo mẫu):

37

Ba mươi bảy

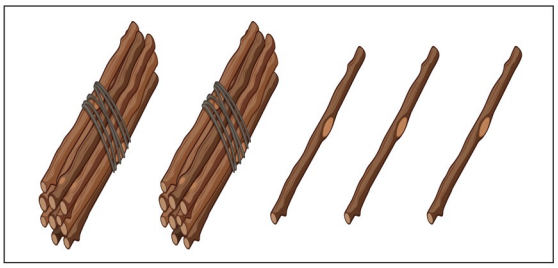

23

Hai mươi ba

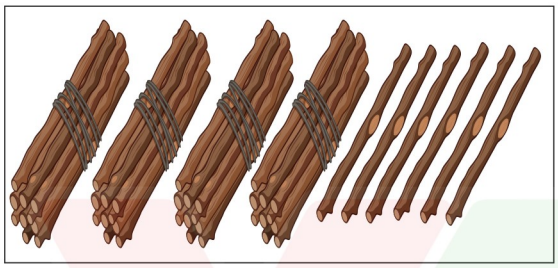

46

Bốn mươi sáu

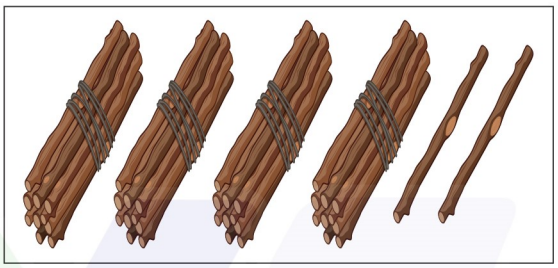

42

Bốn mươi hai

2. Khoanh vào chữ đặt trước câu trả lời đúng:

Số ba mươi hai được viết là:

A. 23. **B. 32.** **C. 30.**

3.

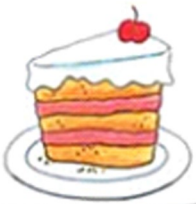

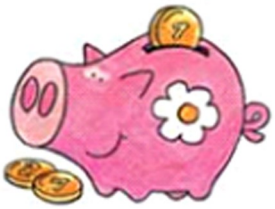

Viết số thích hợp vào ô trống:

9	10	11	12	13	14	15	16	17	18	19	20

19	20	21	22	23	24	25	26	27	28	29	30

29	30	31	31	32	33	34	35	36	37	38	39

39	40	41	42	43	44	45	46	47	48	49	50

Kho Phiếu bài tập tại website: vtv7.vtv.vn

BÀI 22: Các số từ 21 đến 50

3.

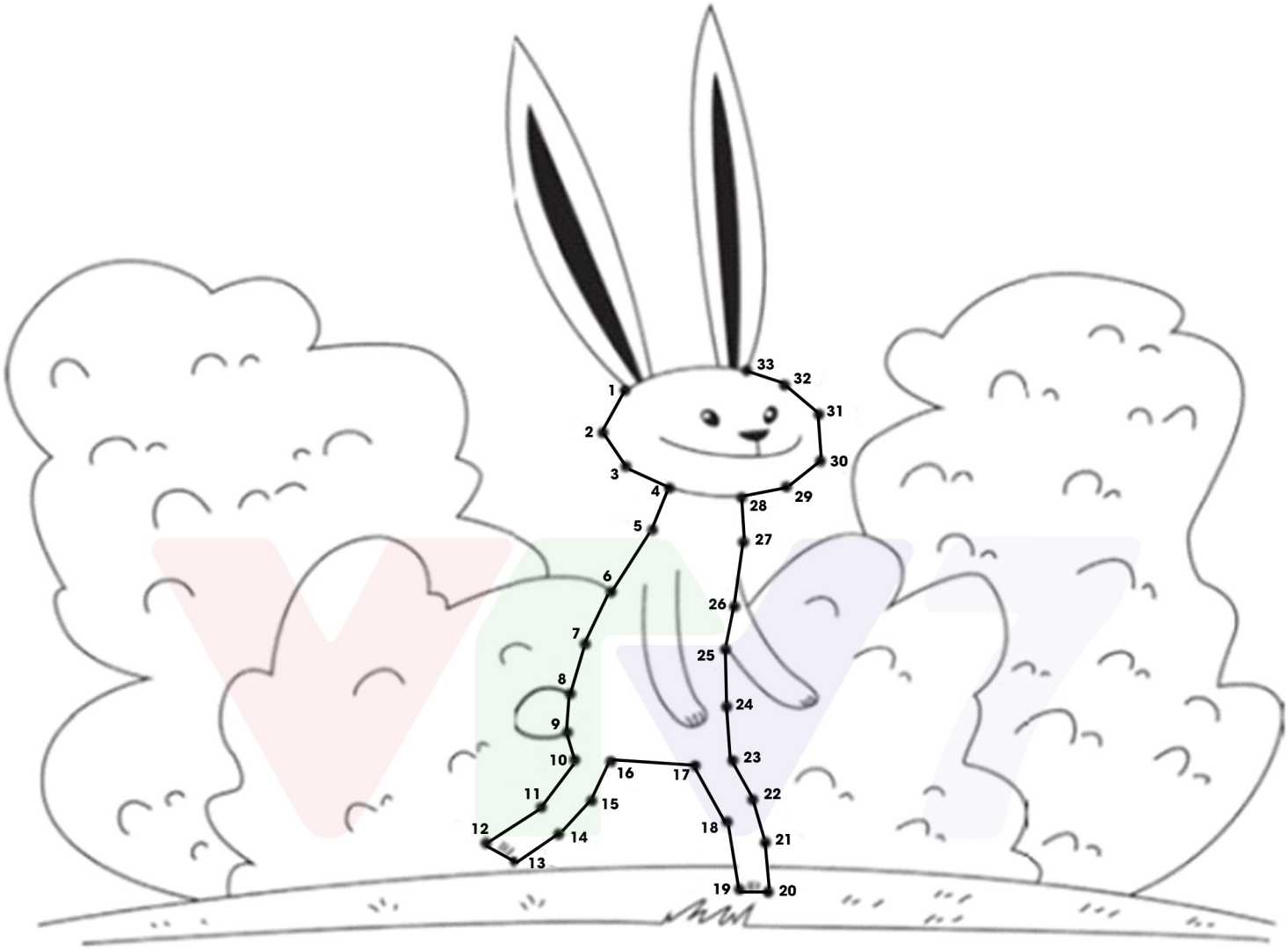

Nối các số theo thứ tự từ 1 đến 30.

4.

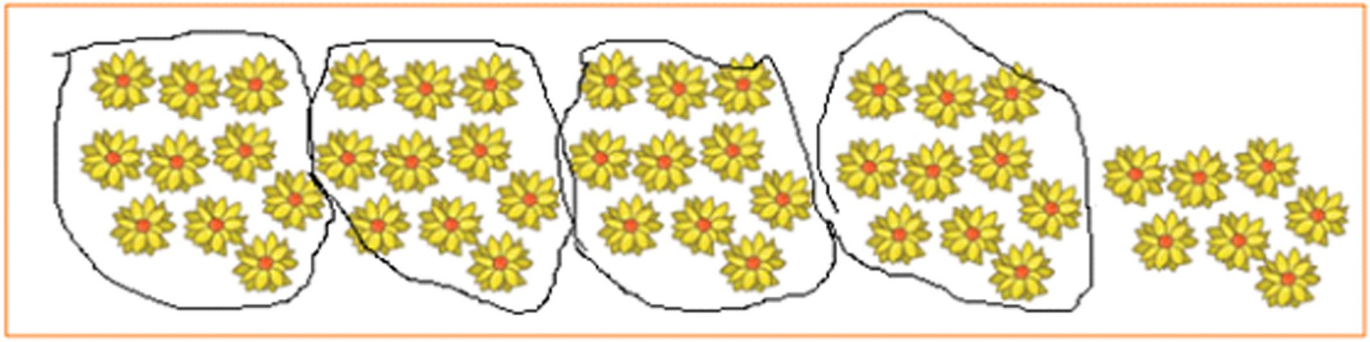

Khoanh vào các nhóm 10 bông hoa rồi viết số thích hợp (theo mẫu):

Mẫu

Có tất cả 47 bông hoa

Kho Phiếu bài tập tại website: vtv7.vtv.vn

BÀI 22: Các số từ 21 đến 50

a)

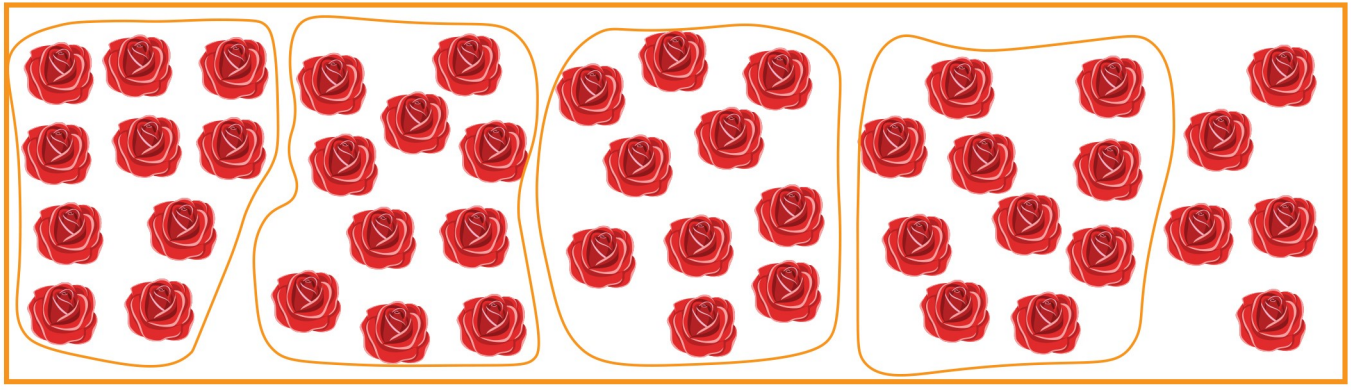

Có tất cả ..45.. bông hoa

b)

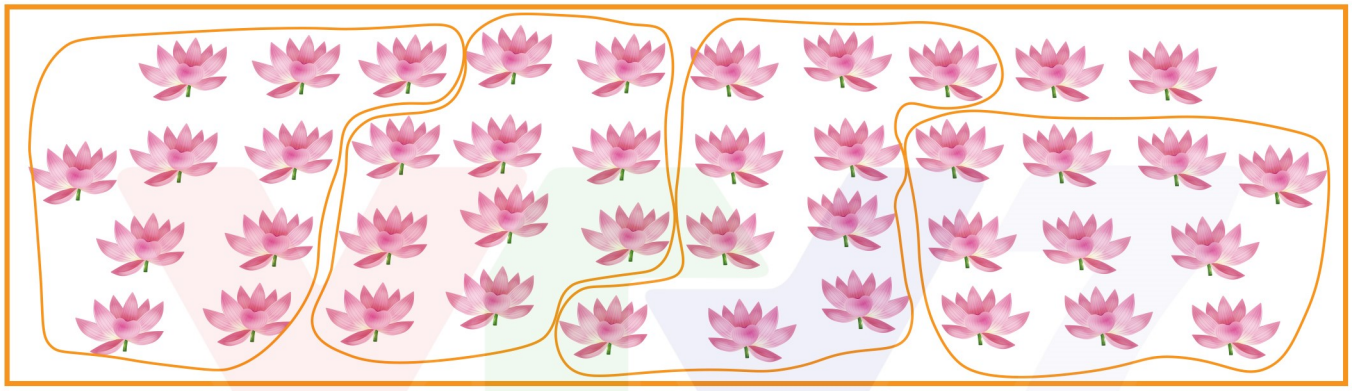

Có tất cả ..42.. bông hoa

5.

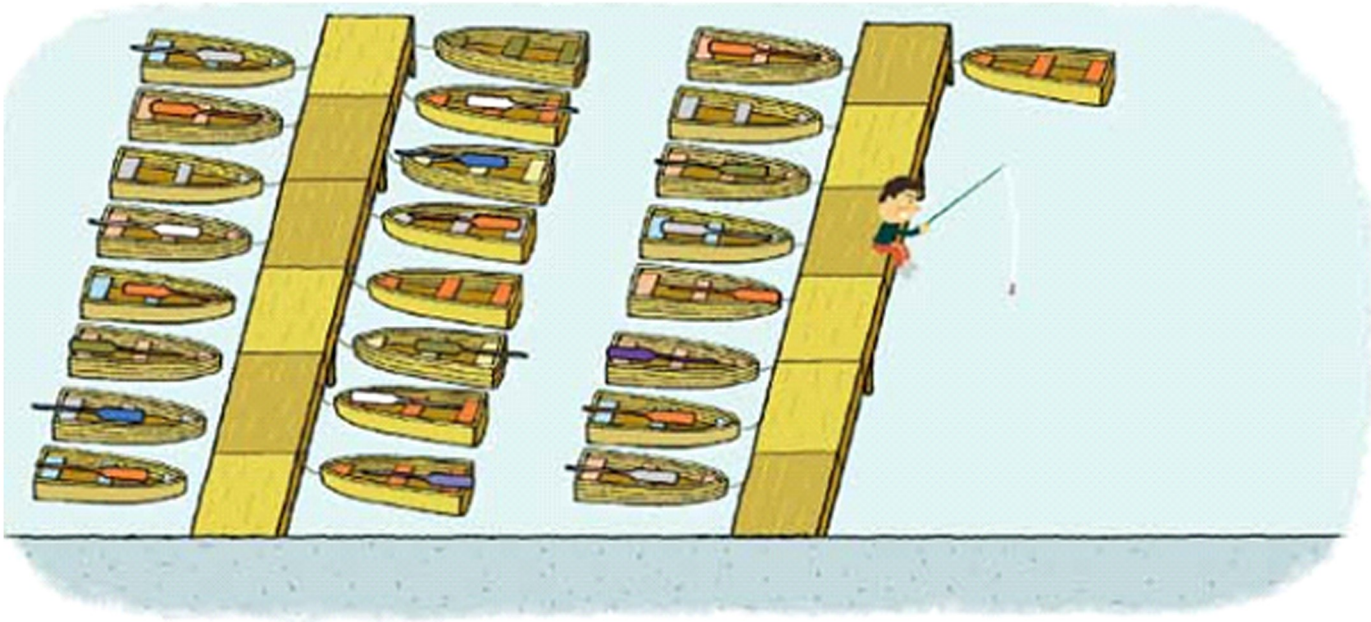

Viết số thích hợp vào chỗ chấm:

Trong bức tranh trên, có tất cả ..25.. chiếc thuyền.

Kho Phiếu bài tập tại website: vtv7.vtv.vn